BÀI TẬP ÔN SỐ LƯỢNG, THÊM BỚT TRONG PHẠM VI 8

Bài 1:

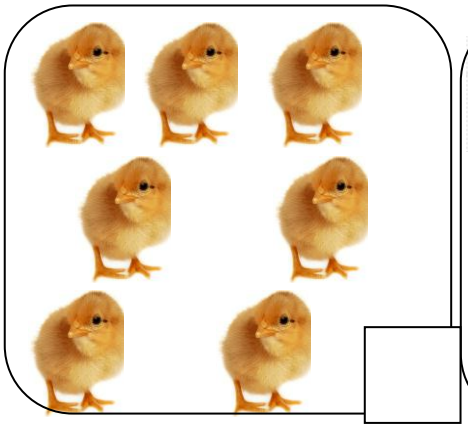

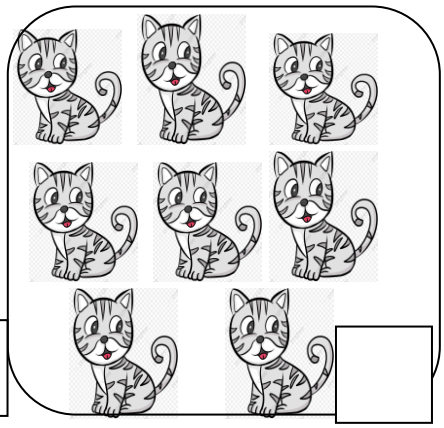

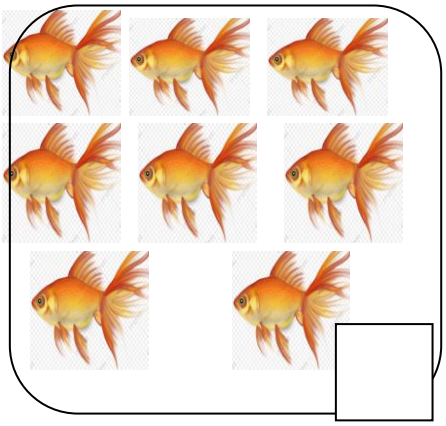

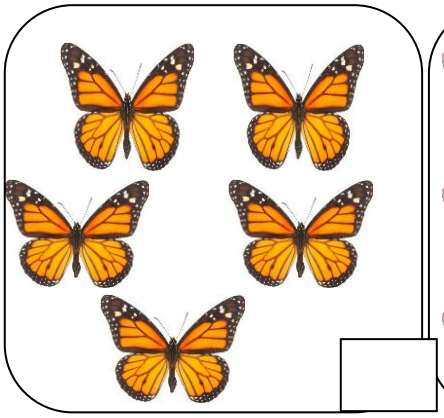

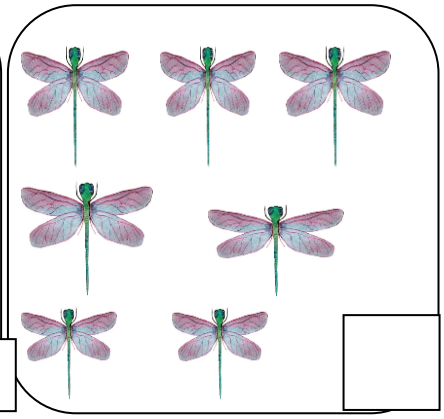

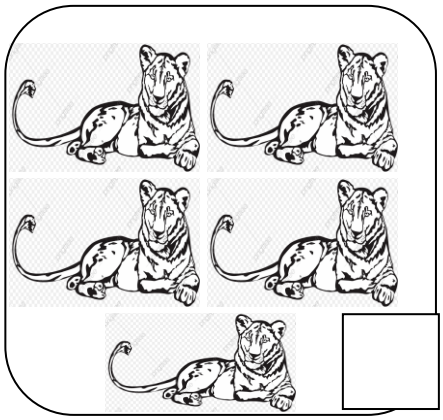

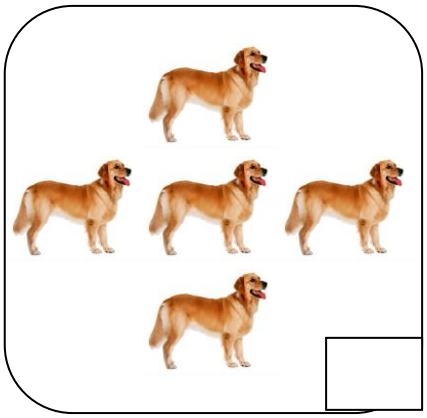

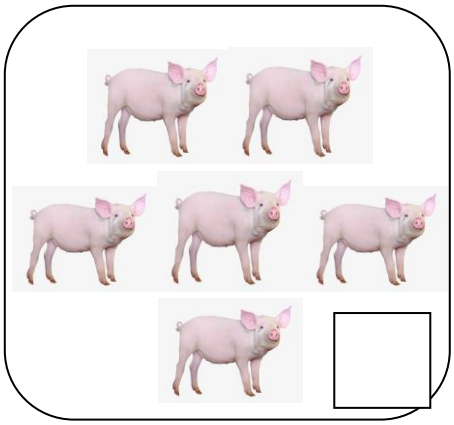

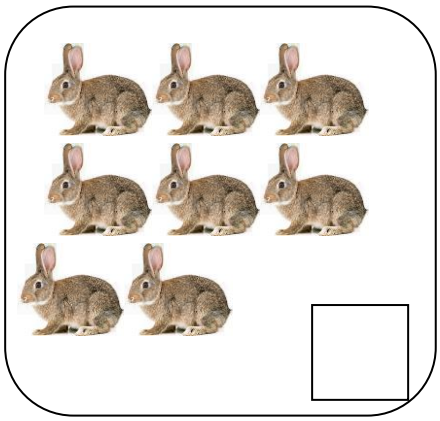

Bé hãy đếm số lượng các nhóm và viết chữ số tương ứng vào ô trống.

Bài 2:

a/ Bé hãy đếm số lượng các đồ dùng ở mỗi hàng, bé vẽ thêm vào hoặc gạch bớt đi để có số lượng tương ứng với chữ số ở mỗi hàng

b/ Bé hãy tô màu những đồ dùng theo số lượng đó.

8	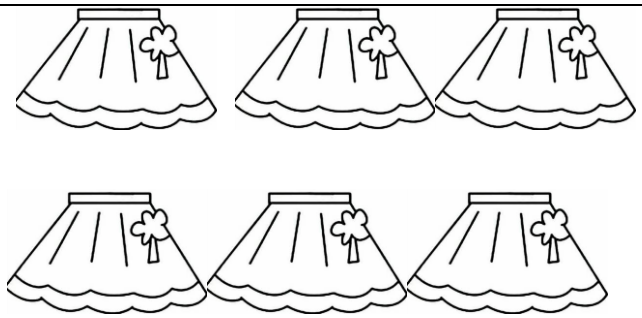
7	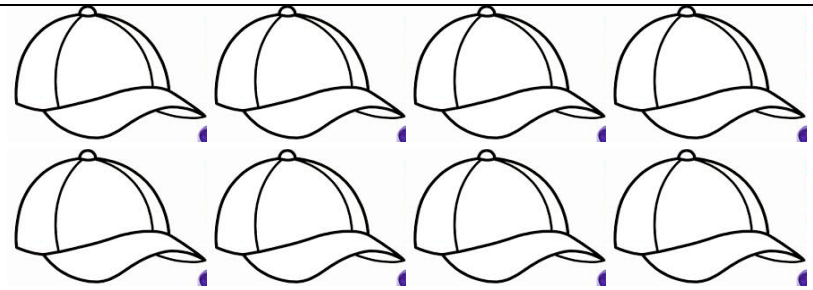
6	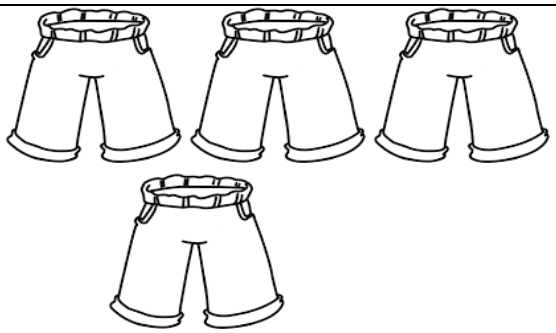
8	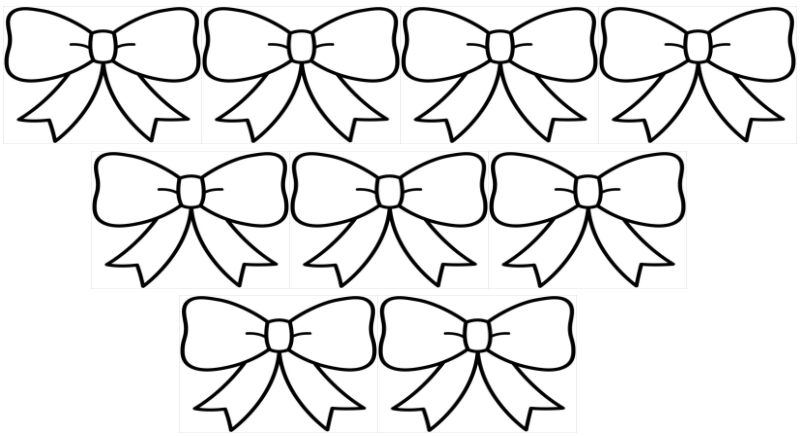

Kiêu Kỵ, ngày 6 tháng 4 năm 2020

Tổ CM

Đào Thị Kim Đoan